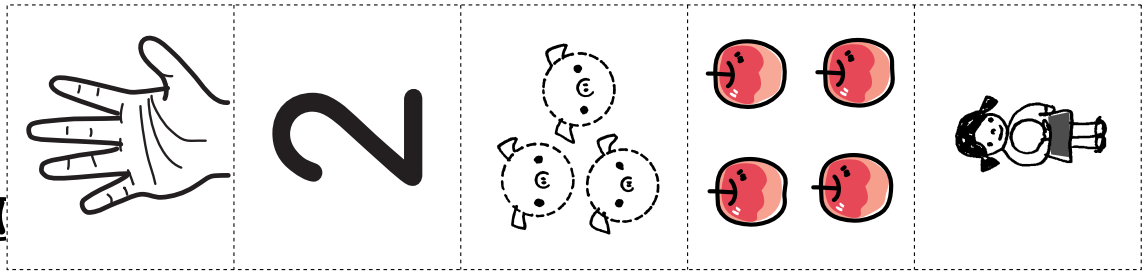

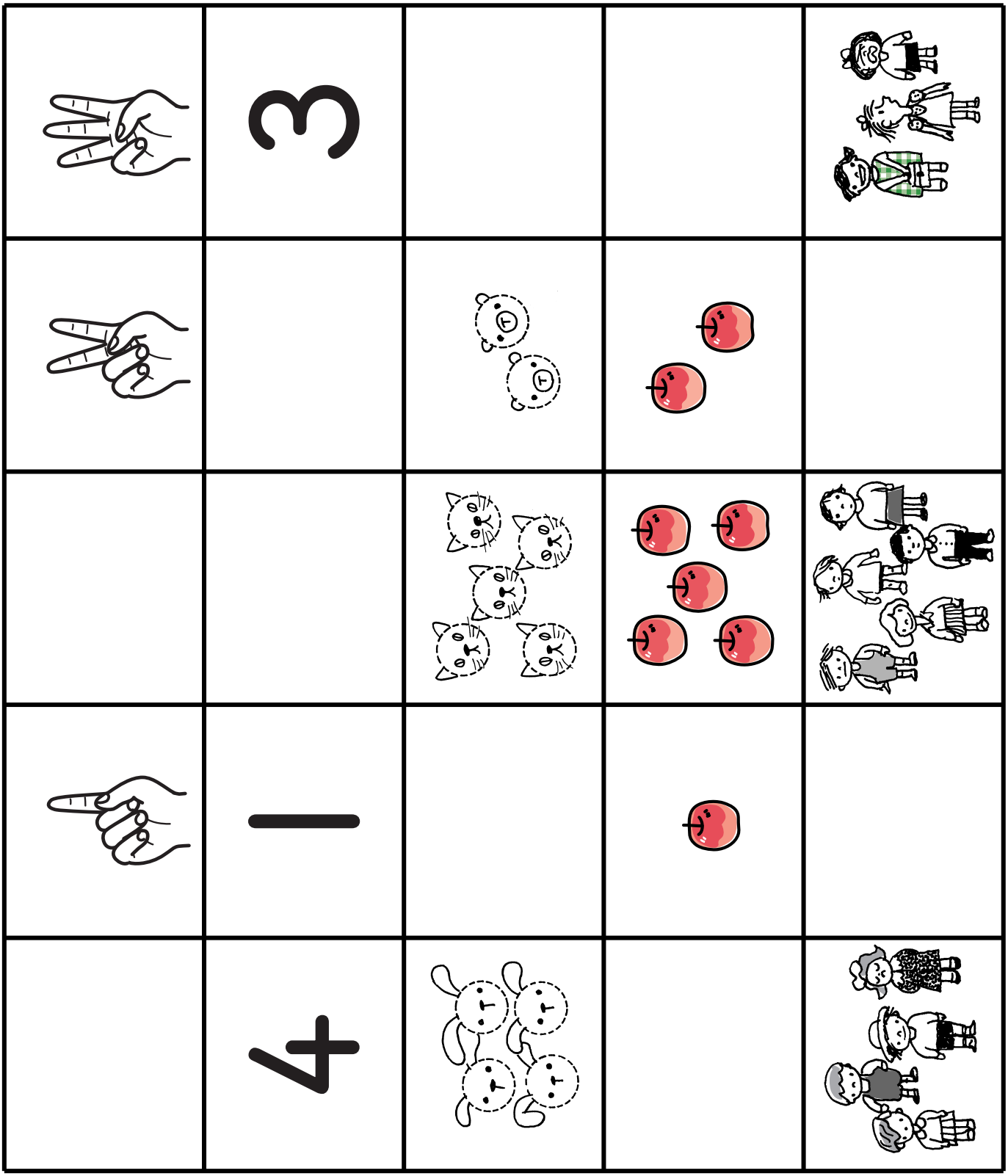

どこに はめる？

縦と横のどこに置こう
1～5のマトリクス配置

3766 ©Adeamland

1)右の絵をどのマスに入れればいいかを問い、マトリクスの縦の列が数であること、横の行が類別であることを発見させる。
2)マトリクスの理解には個人差が大きい。困難なら、少しずつヒント。

a)数詞-数字-半記号-具体物で構成するマトリックス。
b)マトリクス理解の難度は個人差が大きいが、学習の道具・手立てとして多用するのでなじませて理解を促す。

特定用具:不要

Date: